Фамилия, имя _____

Распределённое сопротивление

A1

Схематичный рисунок:

$U^* =$ $U_0 =$

Совпадают ли U^* и U_0? _____

Если нет, почему? _____

$R_0 =$

A2

Фамилия, имя _____

A3

Вывод: _____

A4

$R_1 =$ $R_2 =$

A5

$R_1' =$ $R_2' =$

A6

Фамилия, имя _____

A7

Вывод: _____

Фамилия, имя

B1

Схема установки:

$r =$